スタート　　学習日　　年　　月　　日

１５	**大きな かず**	年　　組　　番 なまえ	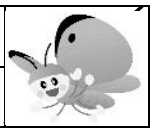

きょうかしょ　１４２ページから　１５７ページ

【めあて】　大きな　かずも　１０の　まとまりを　つくれば　かぞえやすい　ことがわかる。

1. たくさん　あるものの　かずを　１０の　まとまりを　つくって　かぞえる。

□に　かずを　かきましょう。

１０　１０　１０　1　1　1　□

① 大きな　かずを　１０と　いくつと　かんがえる。

７４
７０　□

□
４０　３

2. かずの　大きさを　くらいごとに　くらべる。

１０５　と　１１０　は　どちらが　大きいでしょう。

○ 百の　くらいは　おなじ。

十の　くらいで　くらべる。　　１０５　＜　１１０

大きいかずを　まるで　かこみましょう。

ホップ　　学習日　　年　　月　　日

１５	大きな かず	年　　組　　番 なまえ	／ 6問

①

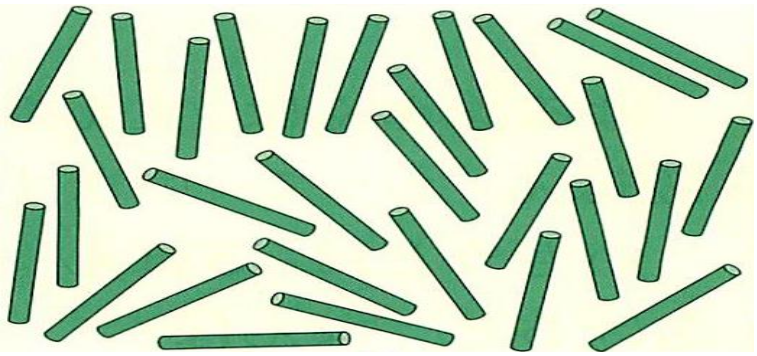

えんぴつはなん本　あるでしょう。

□　本

②

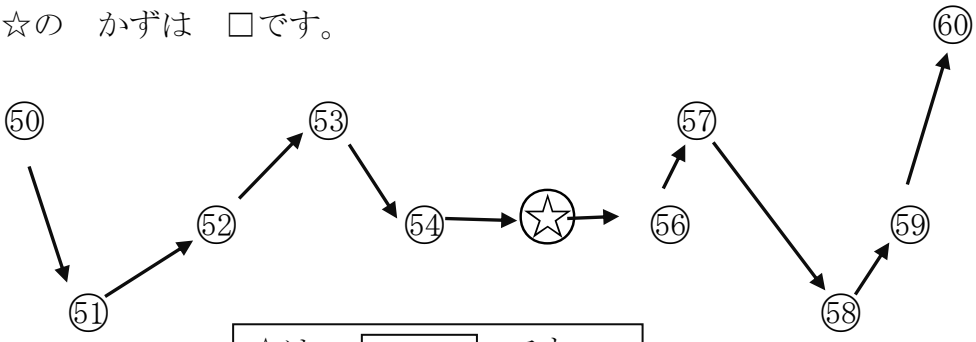

さいころを　ふって　すすみます。□の中に　かずを　かきましょう。

（１）　☆から　４つ　すすんだ　かずは　□です。

４つ　すすんだ　かずは □ です

（２）☆の　かずは　□です。

☆は □ です

③□に　あてはまる　かずを　かきましょう。

（１）７６の　十の　くらいの　かずは □ です。

（２）３８の　一の　くらいの　かずは □ です。

④　「１０５」の　ただしい　よみかたは　どれでしょう。（　）に　○を　つけましょう。

（　　）ひゃくじゅうご
（　　）ひゃくごじゅう
（　　）ひゃくご

ステップ　　学習日　　年　　月　　日

１５	大きな かず	年　　組　　番 なまえ	／ 9問

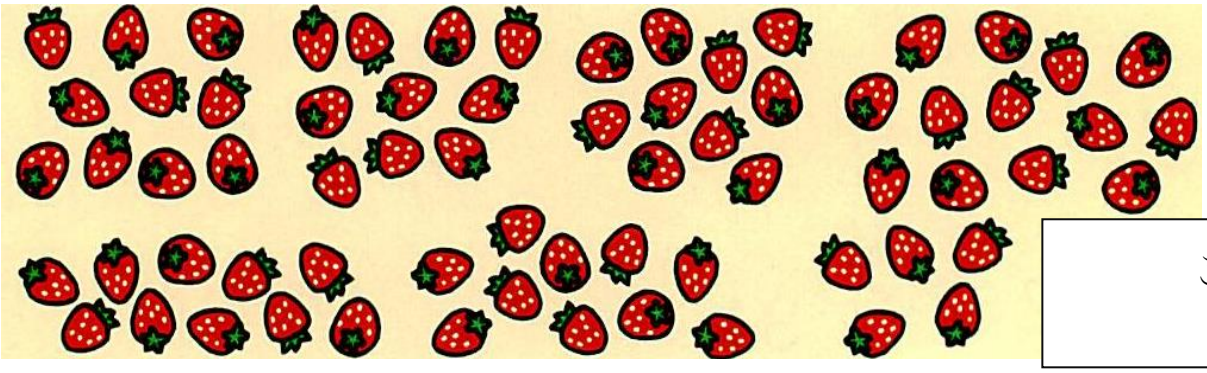

❶ いちごは　ぜんぶで　いくつ　あるでしょう。

こ

❷ □に　あてはまる　かずを　かきましょう。

（1）１０が　６こと　１が　２こで　ア
（2）１０が　イで　１００です。
（3）－１０１－ウ－９９－９８－９７－

ア　　イ　　ウ

❸ ２ばんめに　大きい　かずは　どれでしょう。

９２　　７８
８６　　１０１　　８８
９４

２ばんめに　大きい　かずは
□　です

❹ けいさん　しましょう。

３０＋２０　　７０－４０

７＋８４　　９９－　３

ジャンプ　　学習日　　年　　月　　日

１５	大きな かず	年　組　番 なまえ	6問

1. つぎの　かずを　小さい　じゅんに　ならべましょう。(完答)

39　73　37

□ ⇒ □ ⇒ □

2. かずの せんを 見て こたえましょう。

28　29　30　31　32　33　34　35　36　37　38　39　40

○ 32より 7 大きい かずは □ です。

○ 34より 4 ちいさい かずは □ です。

3. どちらが　大きい　かずですか。大きい　ほうの　かずを　○で　かこみましょう。

(105　98)　　(65　56)

4.

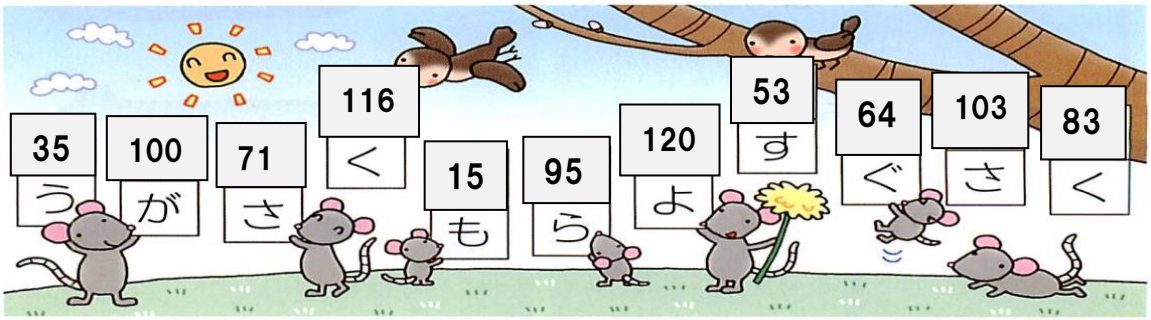

かずを　小さい　じゅんに　ならべましょう。　どんな　ことばが　できますか。

(完答)

15										
も										